Αν ανταλλάξω το χαρτονόμισμα αριστερά, ποια και πόσα κέρματα θα έχω; Κάνω διαφορετικούς συνδυασμούς!

	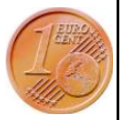	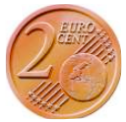	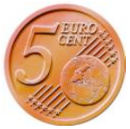	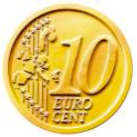	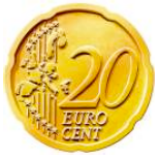	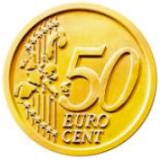	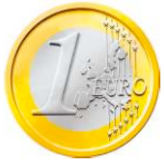	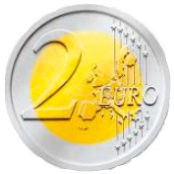	Γιατί:
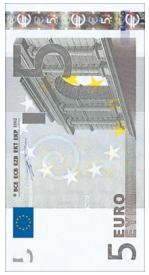						2		2	(2.0,5)+(2.2)=5
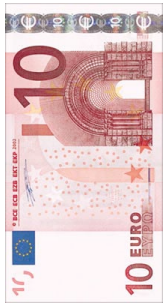									
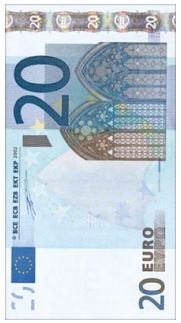									

ΜΠ- 2020